Name _____ www.rainbowhen.com

=, ≠

จงเขียนเครื่องหมาย✓ข้อที่มีจำนวนเท่ากัน และเครื่องหมาย✕ ข้อที่มีจำนวนไม่เท่ากัน

1. ◯

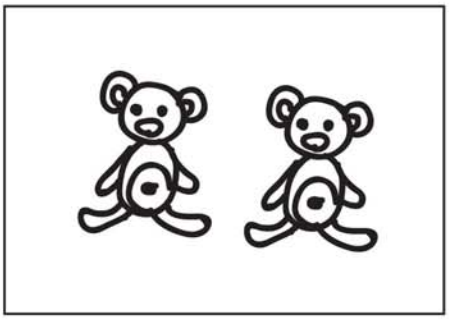

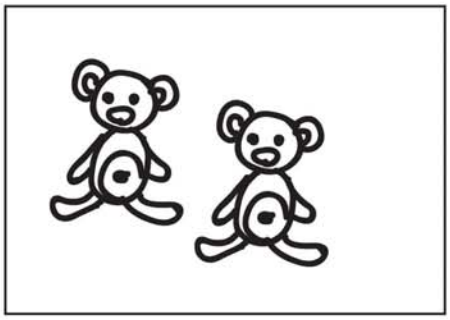

2. ◯

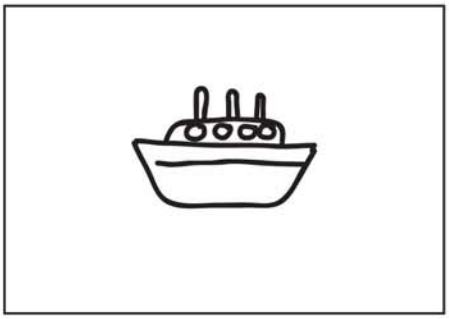

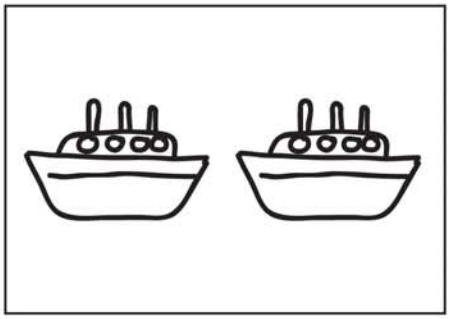

3. ◯

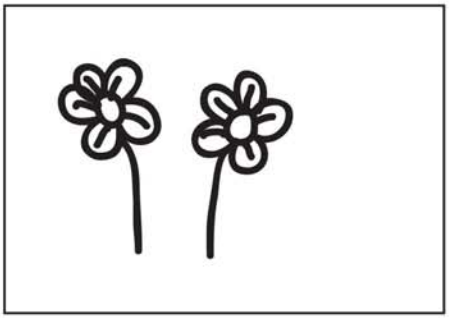

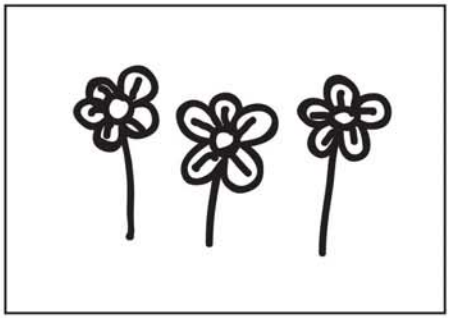

4. ◯

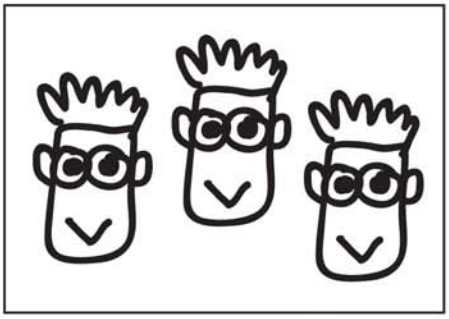

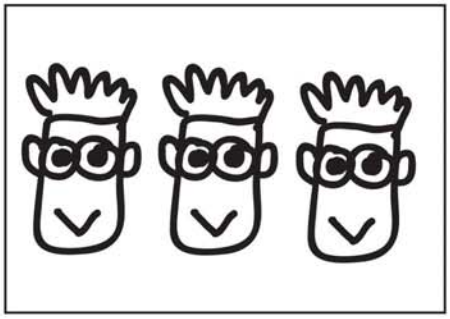

5. ◯

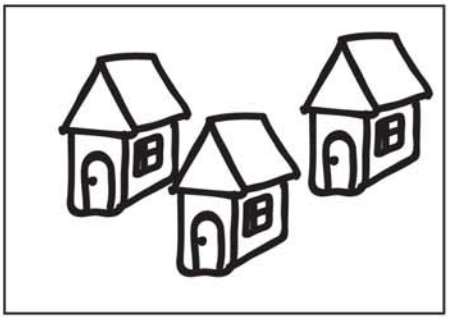

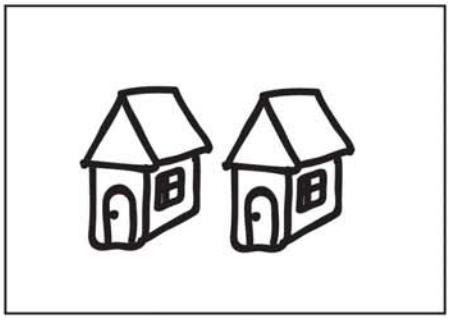