Name _____ www.rainbowhen.com

=, ≠

จงเขียนเครื่องหมาย✓ข้อที่มีจำนวนเท่ากัน และเครื่องหมาย✕ข้อที่มีจำนวนไม่เท่ากัน

ระบายสีนะจ้ะ
Color me!

1.

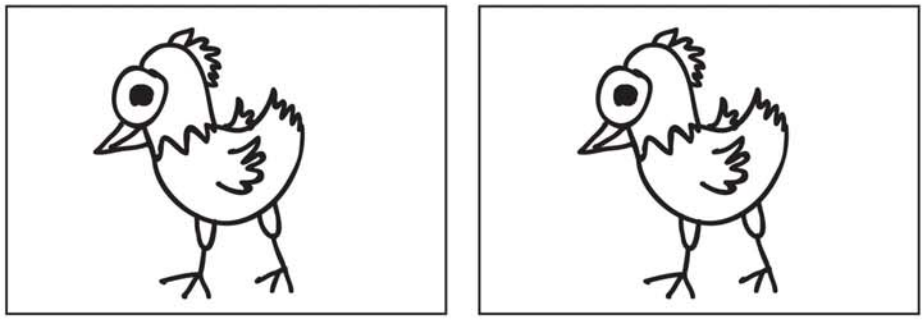

2.

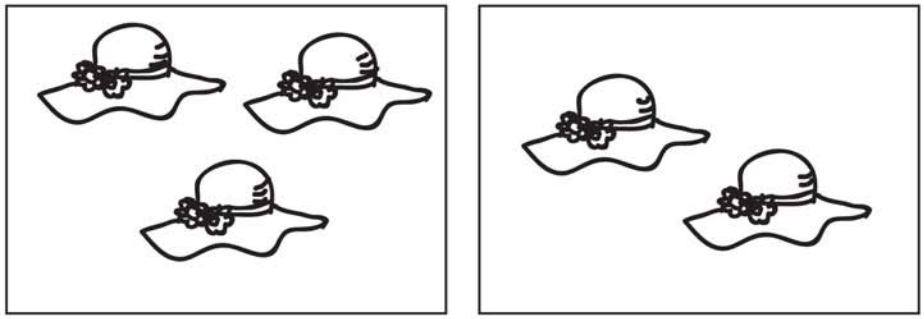

3.

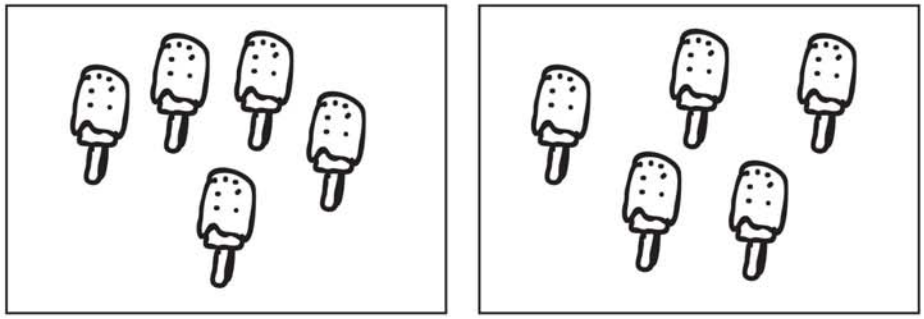

4.

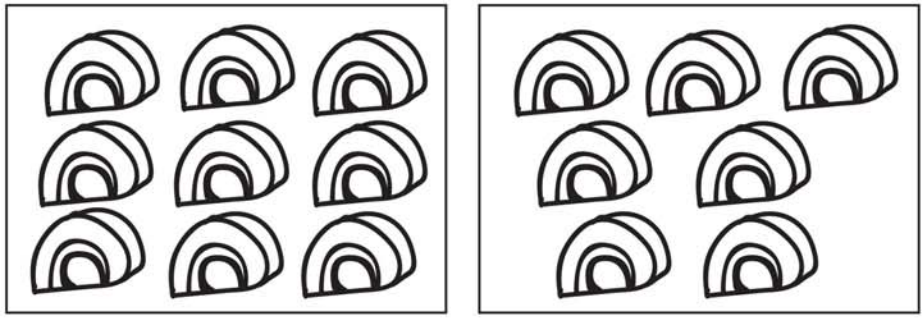

5.

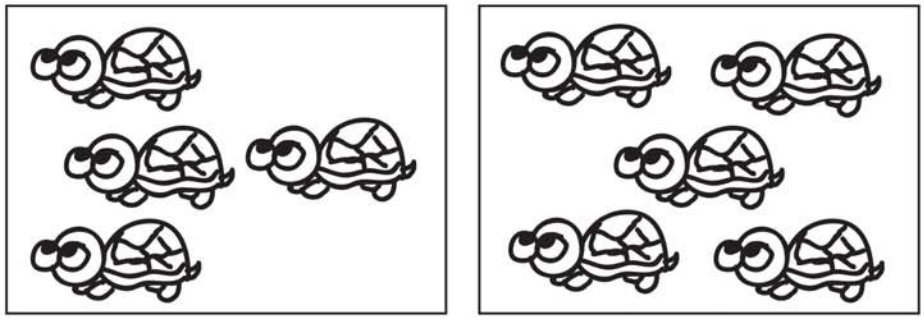