NAME ชื่อ _____ DATE วันที่ _____

www.rainbowhen.com

Draw and write the numbers that have the same values

จงวาดภาพและเขียนจำนวนเลขที่มีค่าเท่ากัน

1. 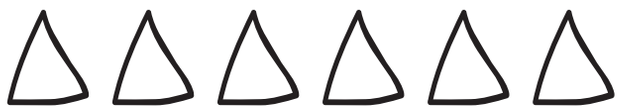 = 6 = ๖

2. = 7 = _____

3. = 8 = _____

4. = 9 = _____

5. = 10 = _____

6. = 11 = _____